パソコンARプログラミングプリント
小学２年生

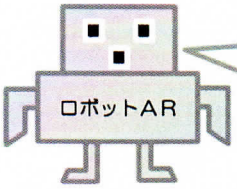

じゅんじ①

じゅんじょのことだよ！

月（がつ） 日（にち）	年（ねん） 組（くみ）	点（てん）
名前（なまえ）		

❶ ロボットは　めいれい　どおりに　マスを　すすみます。

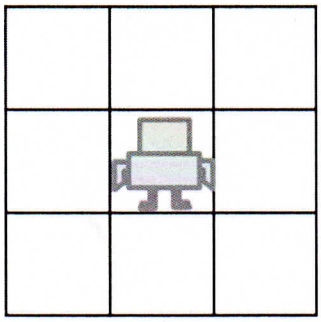

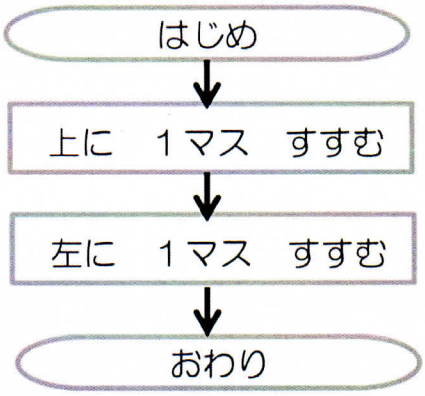

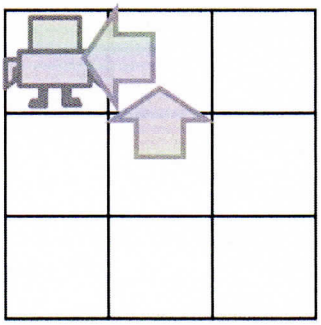

さいしょは
まんなか

めいれいを
します

ここに
いどうします

① さいしょは　まんなかです。
つぎの　めいれいを　したとき　どこに
ロボットは　いどう　しますか？

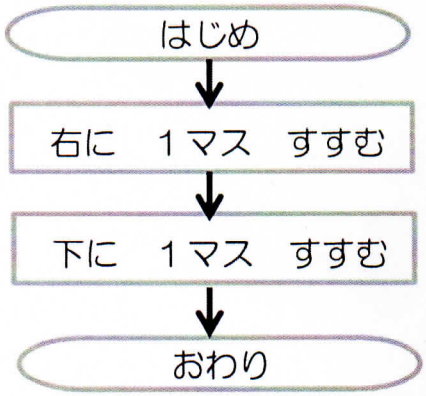

㋐

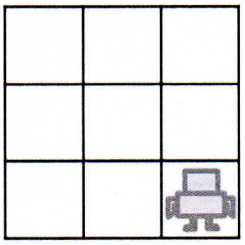

㋑

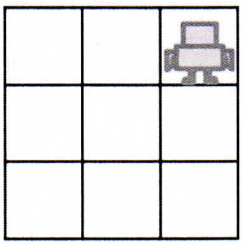

㋒

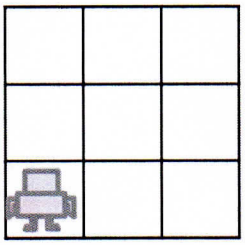

㋓

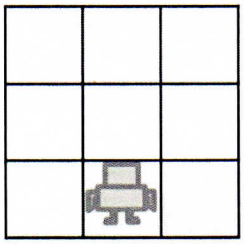

こたえ

(　　)

パソコンARプログラミングプリント
小学２年生

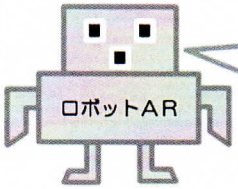

じゅんじ①

じゅんじょのことだよ！

月（がつ） 日（にち）	年（ねん） 組（くみ）	点（てん）
名前（なまえ）		

❶ ロボットは　めいれい　どおりに　マスを　すすみます。

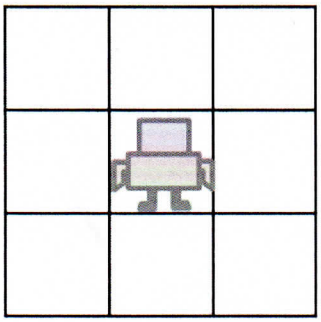

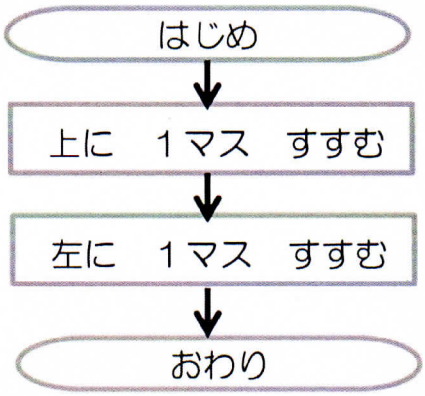

さいしょは
まんなか

めいれいを
します

ここに
いどうします

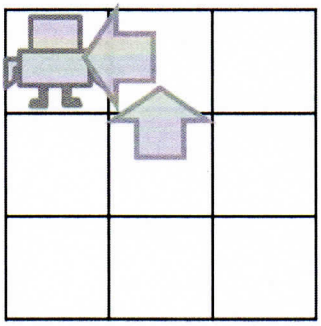

① さいしょは　まんなかです。
つぎの　めいれいを　したとき　どこに
ロボットは　いどう　しますか？

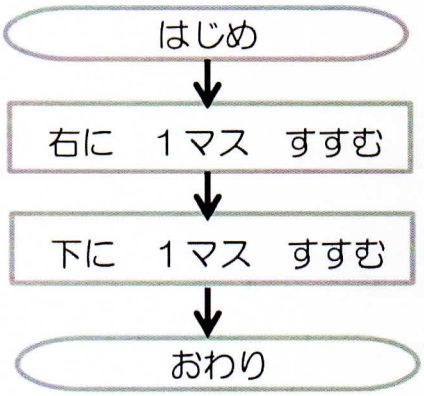

㋐

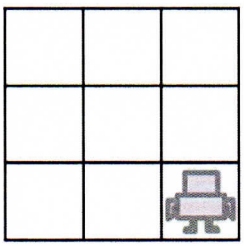

㋑

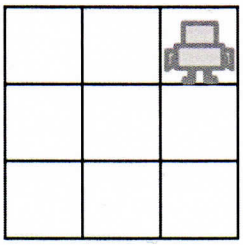

㋒

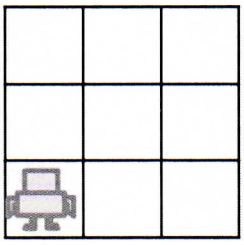

㋓

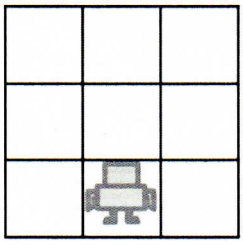

こたえ

（　㋐　）

パソコンARプログラミングプリント
小学２年生

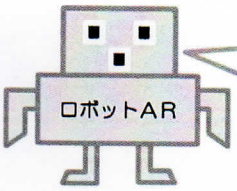

くりかえし②

月	日	年	組	点
名前				

❶ ロボットに　じゅんばんに　どうぶつシールを　はる　めいれいを　します。

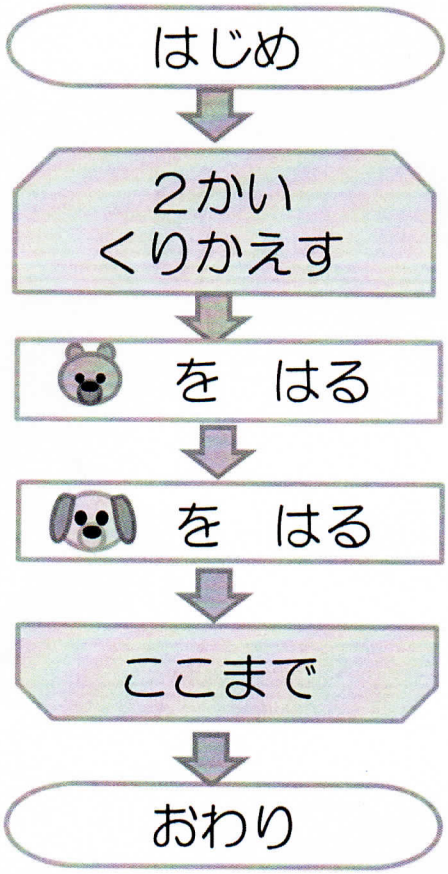

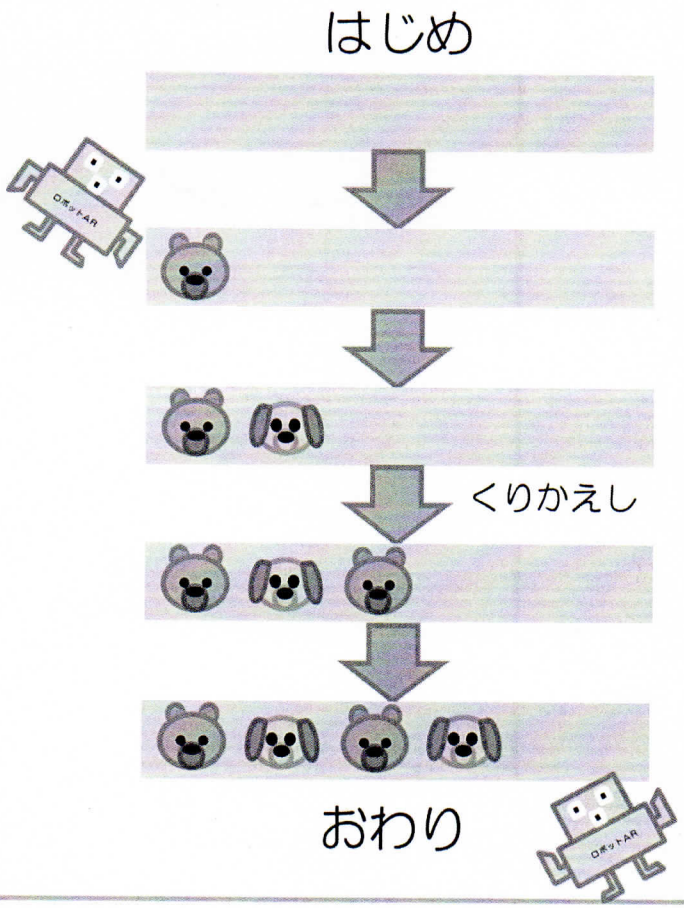

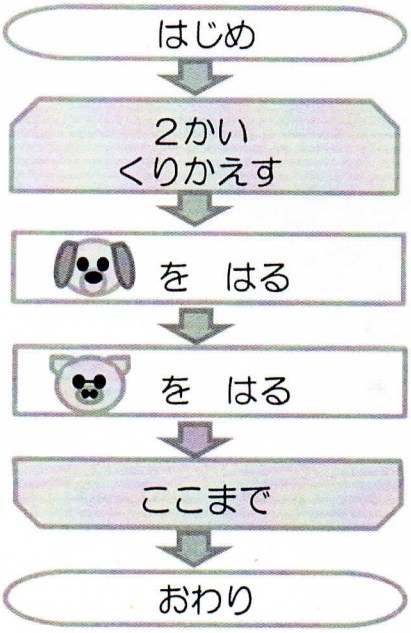

右のように　めいれいしたとき　どうぶつシールは　どのように　ならびますか？

㋐ 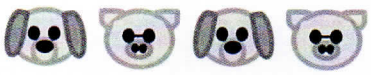

㋑ 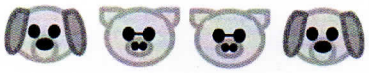

㋒ 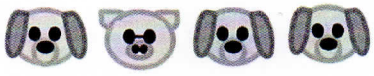

こたえ

(　　)

パソコンARプログラミングプリント
小学２年生

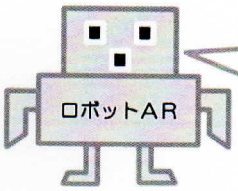

くりかえし②

月（がつ） 日（にち）	年（ねん） 組（くみ）	点（てん）
名前（なまえ）		

❶ ロボットに　じゅんばんに　どうぶつシールを　はる　めいれいを　します。

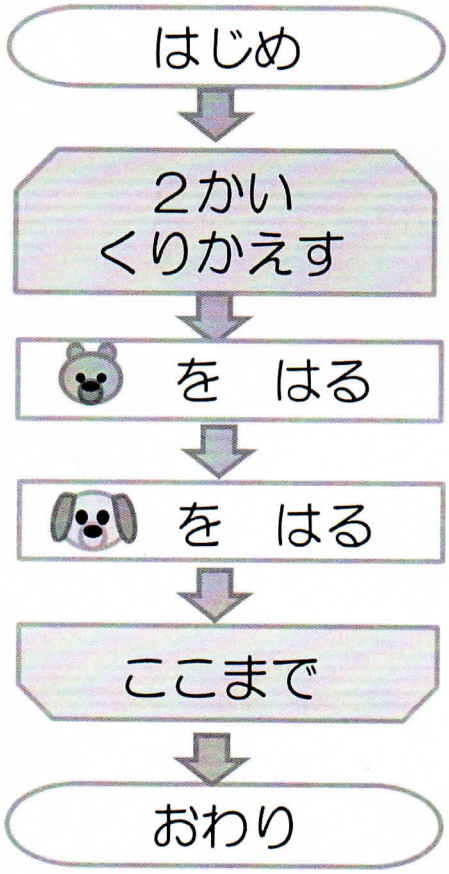

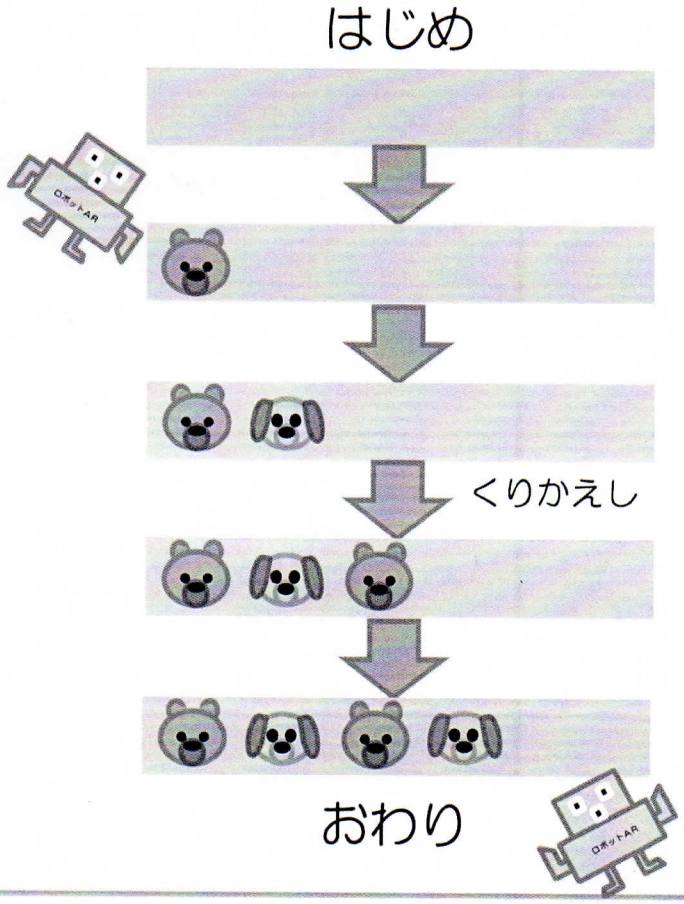

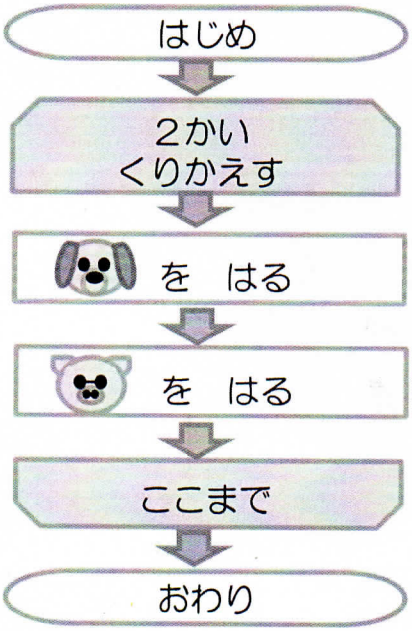

右（みぎ）のように　めいれいしたとき　どうぶつシールは　どのように　ならびますか？

㋐ 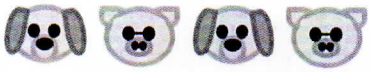

㋑ 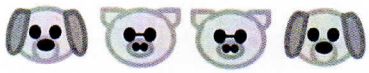

㋒ 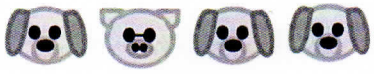

こたえ

（　㋐　）